download.kaoyan.com

试卷编号：B 卷试题

河南师范大学
2012 年硕士研究生入学考试业务课试卷

科目代码：623 名称：有机化学 适用专业或方向：有机化学、药物化学、高分子化学与物理

（必须在答题纸上答题，在试卷上答题无效，答题纸可向监考老师索要）

一、命名或写结构式。（共 20 分，每小题 2 分）

1. 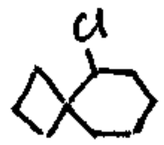

2. 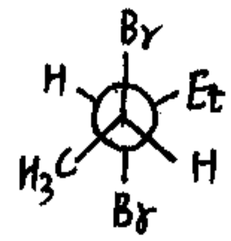

3. 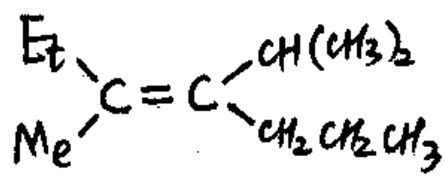

4. 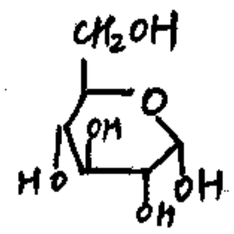

5. 8-羟基喹啉

6. DMSO 的构造式

7. 樟脑

8. 己内酰胺（尼龙-6 单体）

9. o-benezenedicarboxylic anhydride 的构造式

10. 丙氨酰苯丙氨酸（丙苯丙肽）

download.kaoyan.com

二、选择题。(共20分，每小题2分)

1. 下列化合物有手性的是（　　）

A. 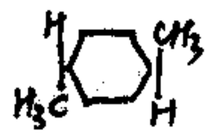
B. 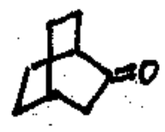
C. 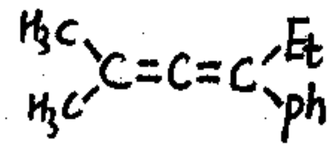
D. 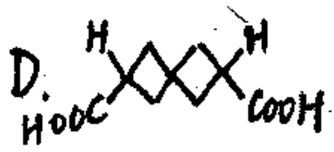

2. 下列化合物加入银氨溶液有白色沉淀的是（　　）

A. $CH_2=CH-CH=CH_2$　　B. $CH_3C\equiv CCH_3$

C. 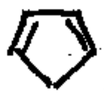
D. $(CH_3)_2CH-C\equiv CH$

3. 下列化合物有芳香性的是（　　）

A. 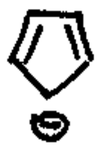
B. [10]-轮烯　C. 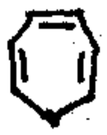
D. 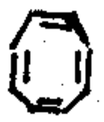

4. 下列化合物亲核反应活性最大的是（　　）

A. 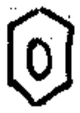
B. 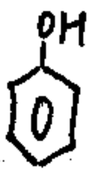
C. 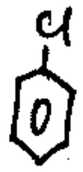
D. 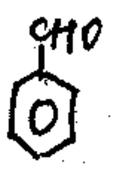
E. 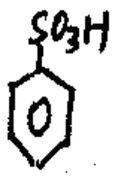

5. 下列化合物最易烯醇化的是（　　）

A. $CH_3CH_2CH_2CHO$　　B. $CH_3\overset{O}{\overset{\|}{C}}CH_2CH_3$

C. $CH_3COCH_2COCH_3$　　D. CH_3COCH_2COOEt

download.kaoyan.com

6. 分子式为 C_4H_8 的化合物，^{1}HNMR谱 δ1.65处有一双峰(6个H)，δ5.30处有一四重峰(2个H)，其可能结构为（　　）

A. $CH_2=CHCH_2CH_3$　　B. CH_3-

C. $CH_3CH=CHCH_3$　　D. 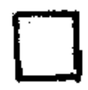

7. 下列化合物的酸性由强至弱排列正确的是（　　）

a. 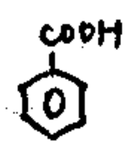

b. 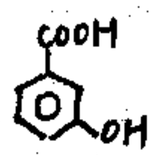

c. 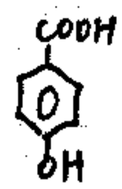

d. 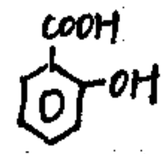

A. a>b>c>d　B. b>c>d>a　C. d>b>a>c　D. c>b>d>a

8. 下列化合物碱性最强的是（　　）

A. 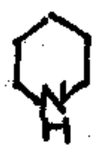

B. 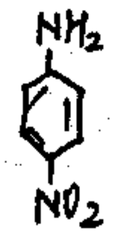

C. 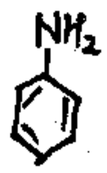

D. $(CH_3)_2NH$　E. $(CH_3)_4\overset{+}{N}OH^-$

9. 下列化合物亲电取代活性最大的是（　　）

A. 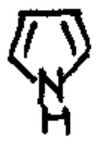

B. 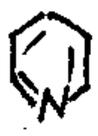

C. 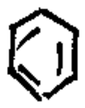
D. 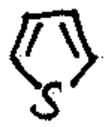

10. 下列化合物不能与HCN作用的是（　　）

A. $CH_3CH_2CH_2CHO$　B. 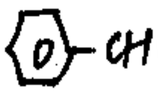

C. 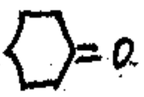

D. $CH_3\overset{O}{\overset{\|}{C}}CH_2CH_3$　E. 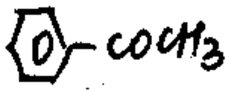

download.kaoyan.com

三、完成反应，有*号的写出构型式。（共40分，每小题2分）

1. 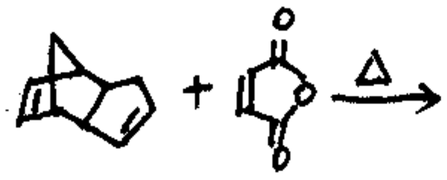

2.* 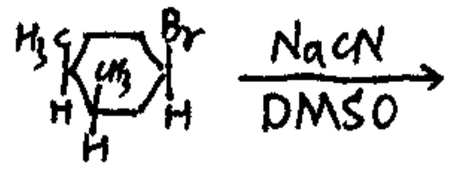

3.* 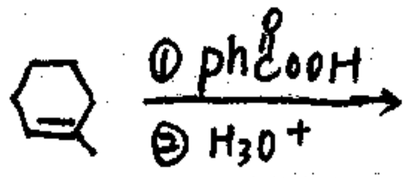

4. 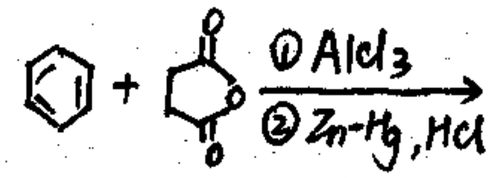

5.* 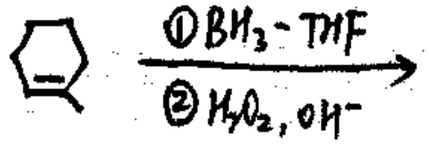

6. 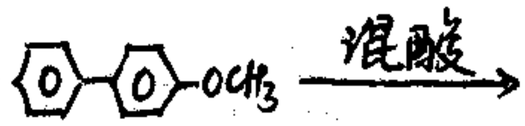

7. 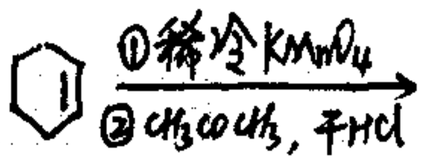

8. 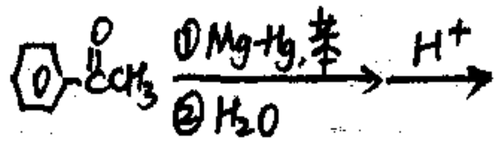

9.* 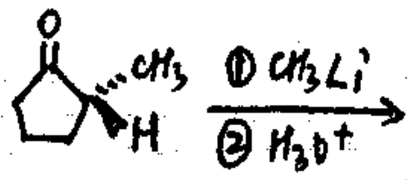

10. 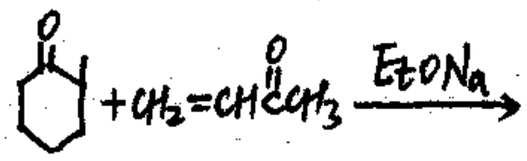

11. 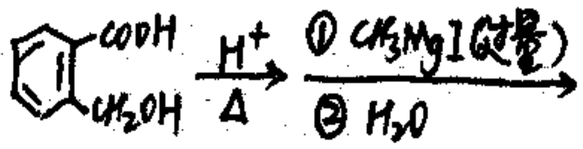

12. 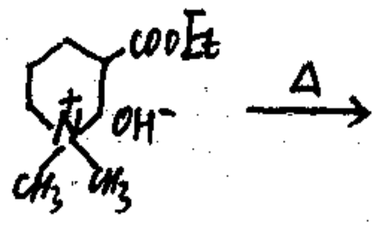

13. 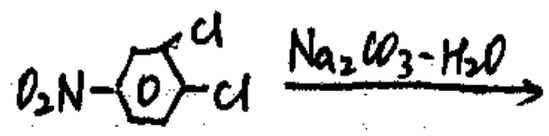

14. 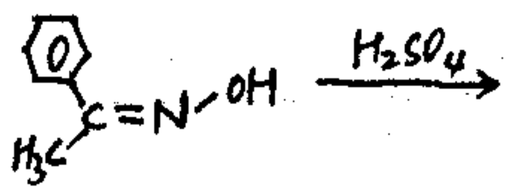

15. 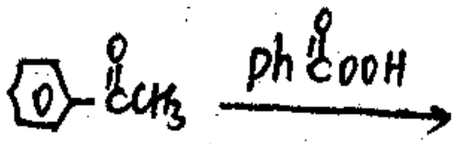

16. 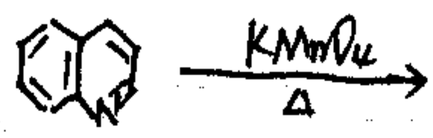

17. 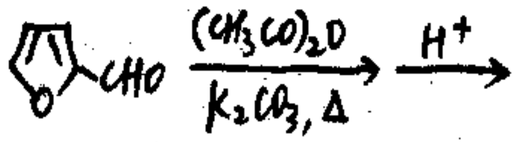

18. 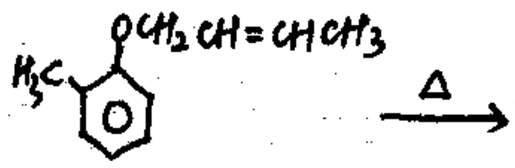

19. $EtOOCCH_2CH_2COOAg \xrightarrow[CCl_4,\ \Delta]{Br_2}$

20. 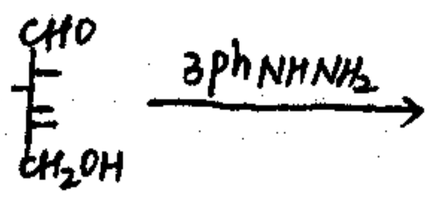

download.kaoyan.com

四. 反应机理。（共20分，每小题5分）

1. 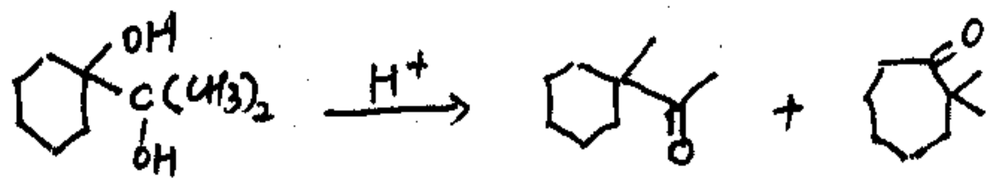

2. 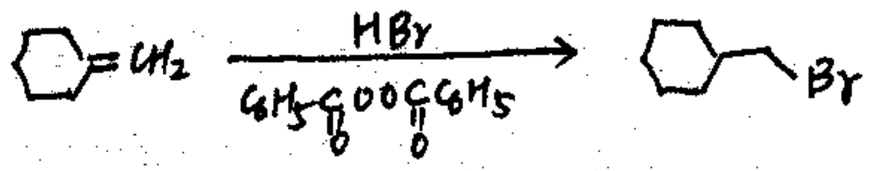

3. 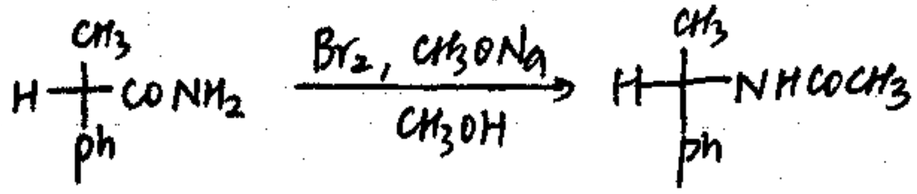

4. 先完成反应，再写出机理： 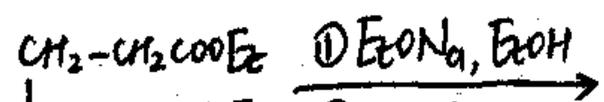

五、合成题。（共35分，每小题5分）

1. 由 $CH_3\overset{O}{\overset{\|}{C}}CH_3$ 等合成 $(CH_3)_3CCH_2COOH$

2. 由乙酰乙酸乙酯及其它试剂合成 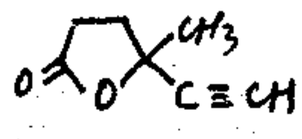

3. 由苯、水杨酸等合成 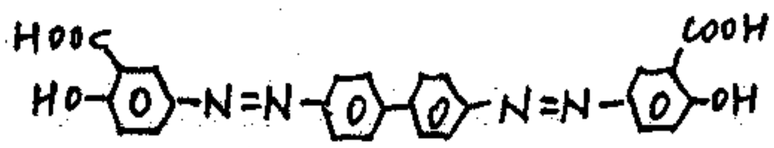

4. 由 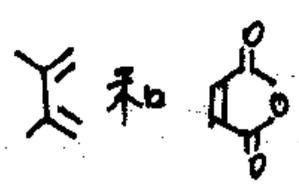 和 等合成 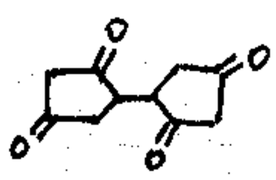

5. 由苯甲酰基和两个碳及以下原料合成 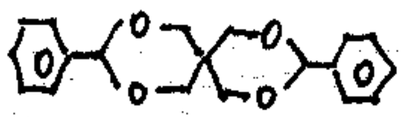

6. 用乙酸及必要试剂合成 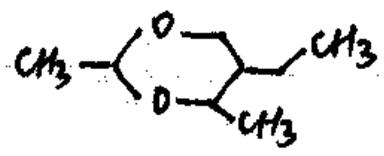

7. 用不超过4个C的原料合成 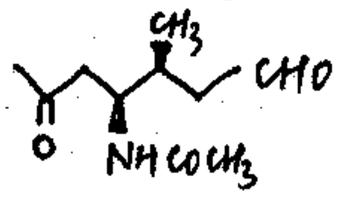

download.kaoyan.com

六、推测结构。（共15分，每个化合物1.5分）

1. 某一液体化合物，分子量为113，HNMR谱δ1.40(t,3H)，3.48(s,2H)，4.25(q,2H)，其IR谱：3000 cm^{-1}以上无吸收，2900～2800 cm^{-1}有中强吸收，2260 cm^{-1}有一尖峰，1760 cm^{-1}有强吸收，1380～1460 cm^{-1}有中强吸收，1200 cm^{-1}，1100 cm^{-1}均有中强吸收，试推测其结构。

2. 化合物A，分子式为$C_6H_{12}O_3$，其IR谱在1710 cm^{-1}处有强吸收，A与NaOI溶液作用得到黄色沉淀，与Tollens试剂无作用。A用稀酸处理得B，B能与Tollens试剂作用生成银镜。A的^{1}HNMR谱：δ2.1(s,3H)，2.6(d,2H)，3.2(s,6H)，4.7(t,1H)。试推测A、B的结构式。

3. 分子式为$C_{15}H_{15}NO$的化合物A，不溶于水、稀HCl和稀NaOH。A与NaOH溶液一起回流时慢慢溶解，同时有油状物浮在液面上。用水蒸气蒸馏法将油状物分出得B。B能溶于稀HCl，与对甲苯磺酰氯作用，生成不溶于碱的沉淀。把去掉B以后的碱性溶液酸化，有C分出。C能溶于$NaHCO_3$溶液，其波谱特征显示为对二取代苯。试推测A～C的结构。

4. 一种芳香酮醚和丙酮同在碱作用下生成分子式$C_{12}H_{14}O_2$的化合物A，A经碘仿反应生成$C_{11}H_{12}O_3$的B；B经催化加氢可生成C。B、C被氧化后都生成$C_9H_{10}O_3$的化合物D，D经HBr处理后则生成邻羟基苯甲酸。试推出A～D的结构式。